Nombre:

ANTERIOR Y POSTERIOR

Fecha:

(Hasta la segunda decena)

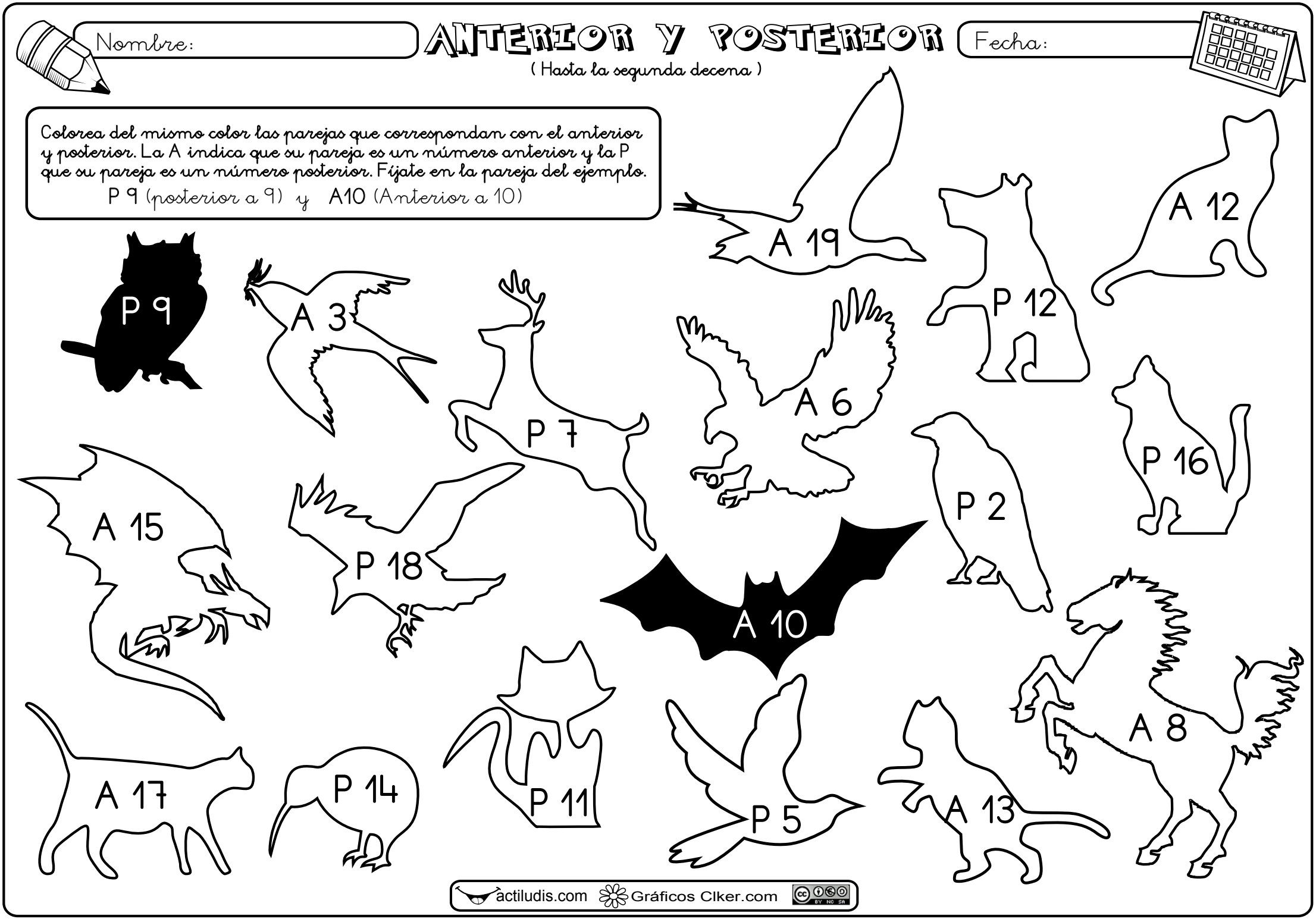

Colorea del mismo color las parejas que correspondan con el anterior y posterior. La A indica que su pareja es un número anterior y la P que su pareja es un número posterior. Fíjate en la pareja del ejemplo.

P 9 (posterior a 9) y A10 (Anterior a 10)

actiludis.com Gráficos Clker.com

ANTERIOR Y POSTERIOR

actiludis.com foca focaclipart.net23.net focaclipart.wordpress.com

Recorta y une la carretera con los camiones. Cuenta cuantos hay y colorea según las claves:

De azul los camiones anteriores a los números 2, 6, 10, 14, 18

De rojo los camiones posteriores a los números 2, 6, 10, 14, 18

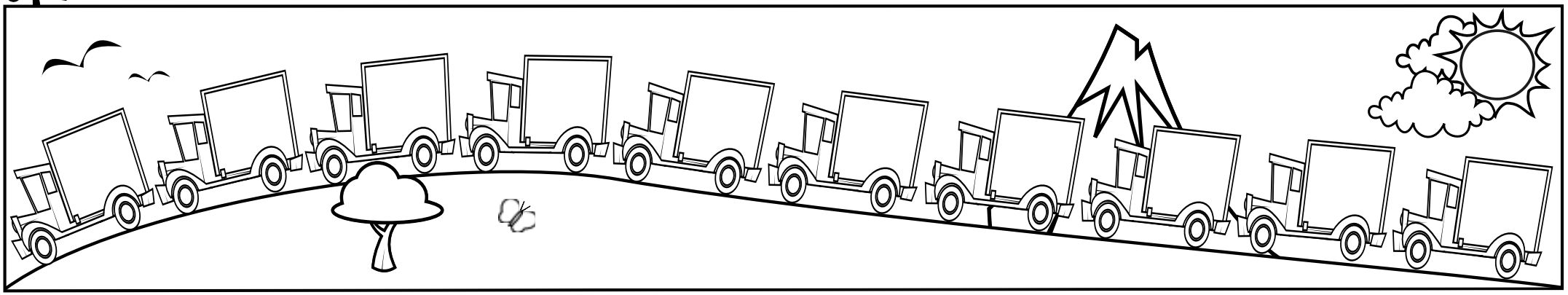

PEGAR

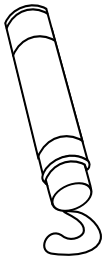

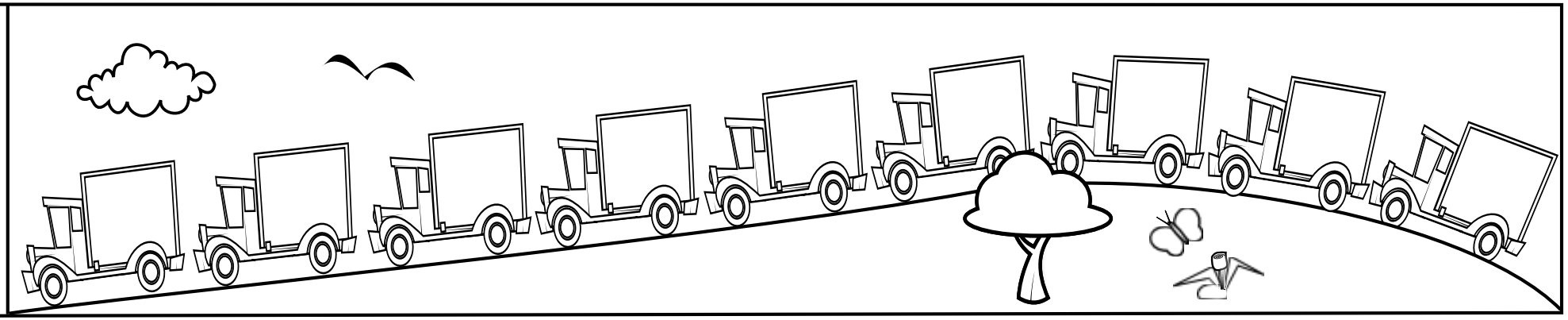

NOMBRE: FECHA:

Une los puntos desde el 0 hasta el 19 y te saldrá un ave de los bosques tropicales. ¿Sabes su nombre?

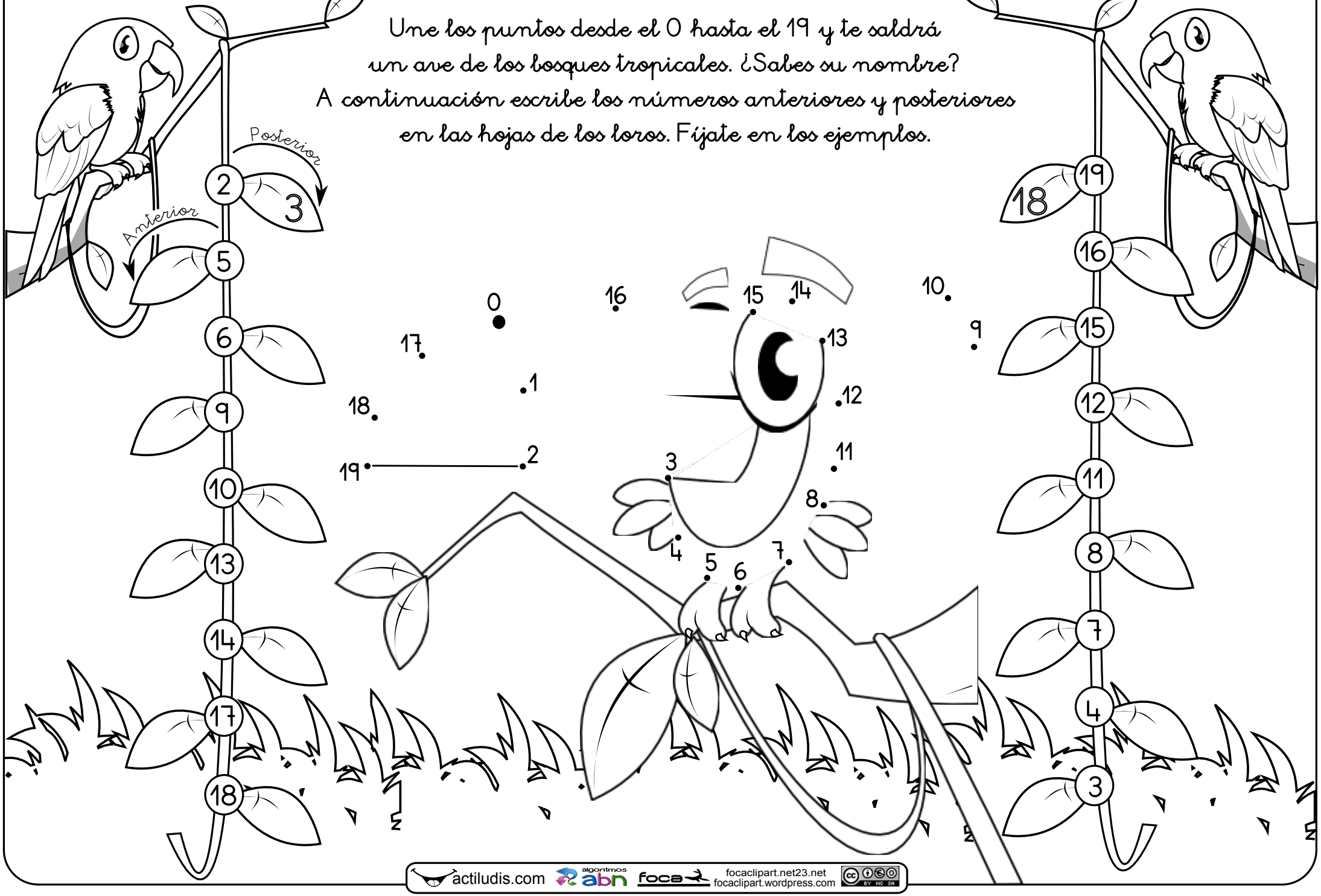

A continuación escribe los números anteriores y posteriores en las hojas de los loros. Fíjate en los ejemplos.

actiludis.com algoritmos abn foca focaclipart.net23.net focaclipart.wordpress.com